1.2A

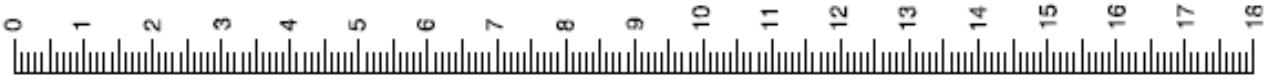

2A

a)

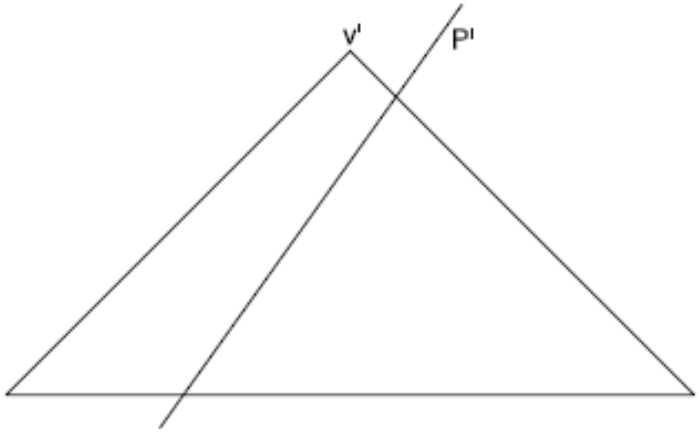

Dibuixeu la projecció horitzontal de la secció que el pla de cantell *P'* produeix en el con de vèrtex *v-v'* [3 punts].

b)

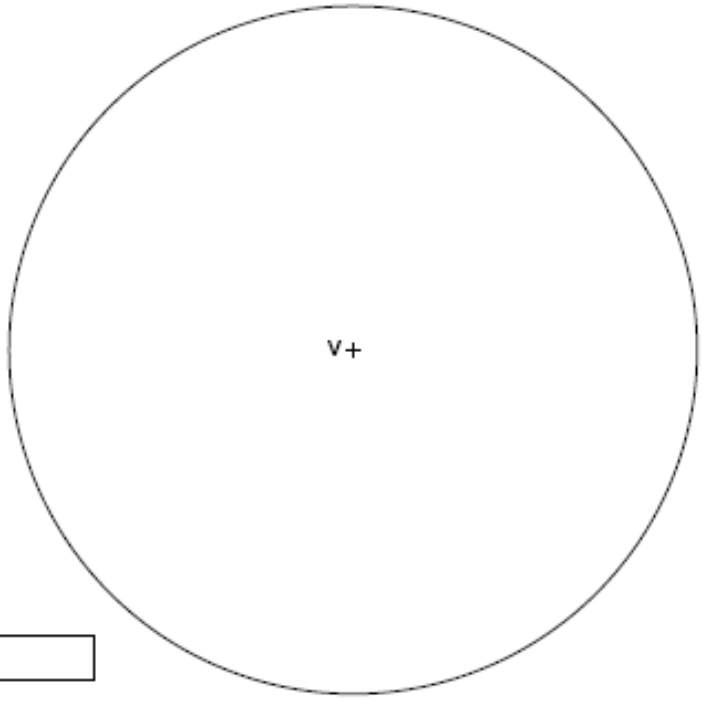

En la casella disposada a propòsit, indiqueu el nom específic de la corba obtinguda [0,5 punts].

El nom específic de la corba obtinguda és